DOCUMENT DES PHOTOCOPIABLES
ACE – ARITHMECOLE 2016/2017

TRIMESTRE 3

Table des matières

1 - Module EUROS **3**
ANNEXE 1. Modèle horloge **3**
ANNEXE 2. Horloges **4**
ANNEXE 3. Matériel jeu de carte de la bataille **5**
ANNEXE 4. Suite du jeu de carte vierge à imprimer au besoin. **6**
2 - Module Longueurs **7**
Annexe 1 : Exemple de fiche séance 2 ..... **7**
Annexe 2 : Ligne brisée **8**

1 - Module EUROS

ANNEXE 1. Modèle horloge

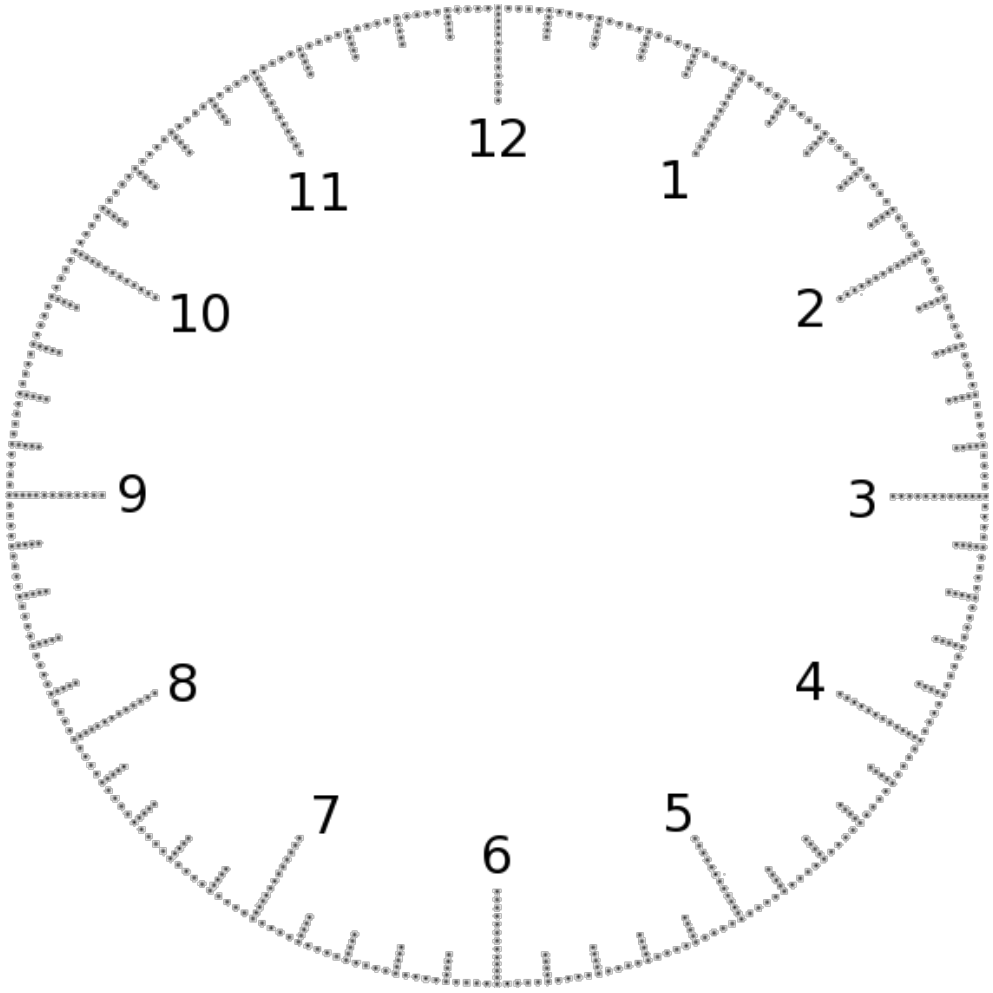

ANNEXE 2. Horloges

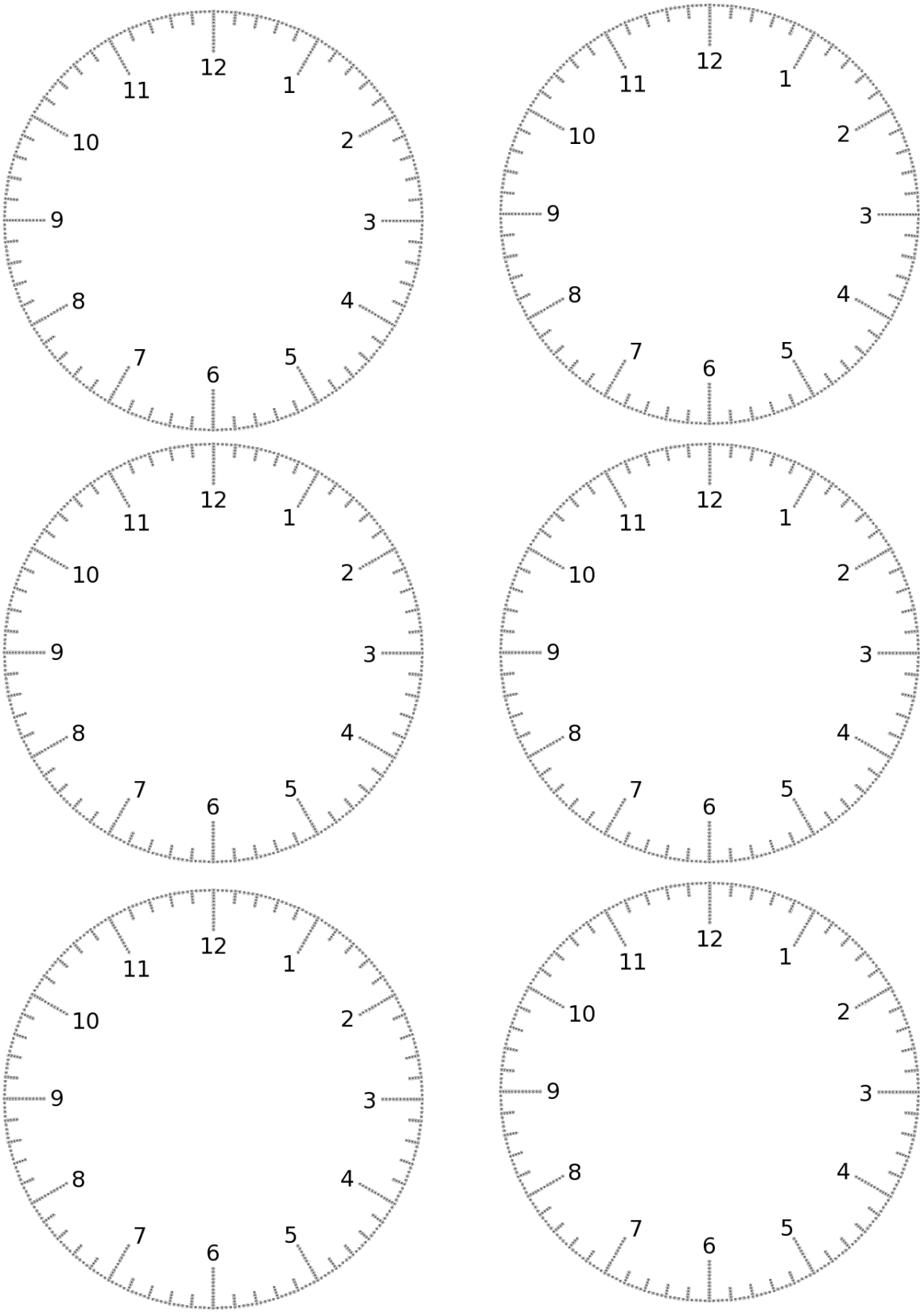

ANNEXE 3. Matériel jeu de carte de la bataille

90 minutes	1 heure et 30 minutes	

ANNEXE 4. Suite du jeu de carte vierge à imprimer au besoin.

2 - Module Longueurs

Annexe 1 : Exemple de fiche séance 2

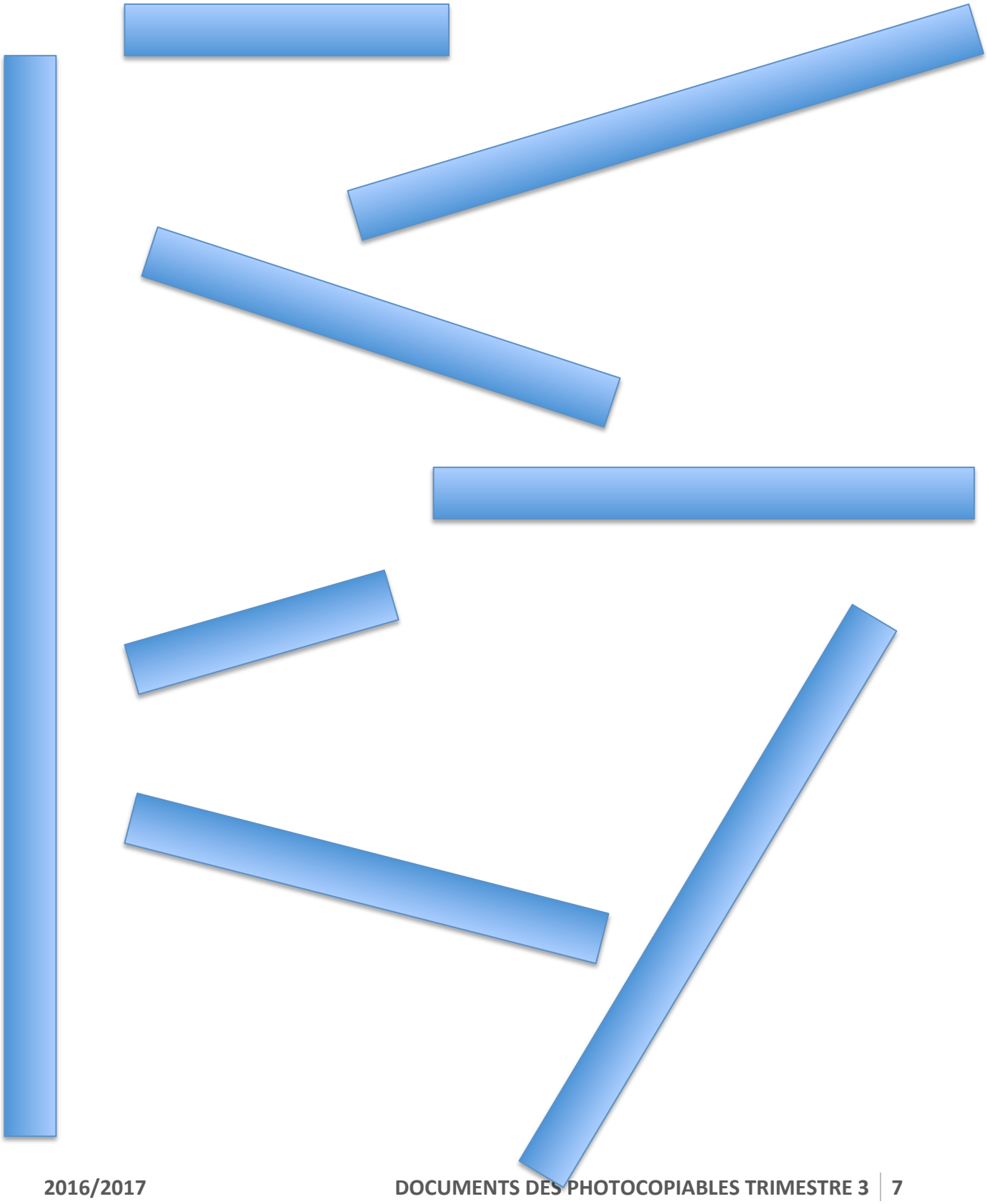

Prénom : .....

Annexe 2 : Ligne brisée

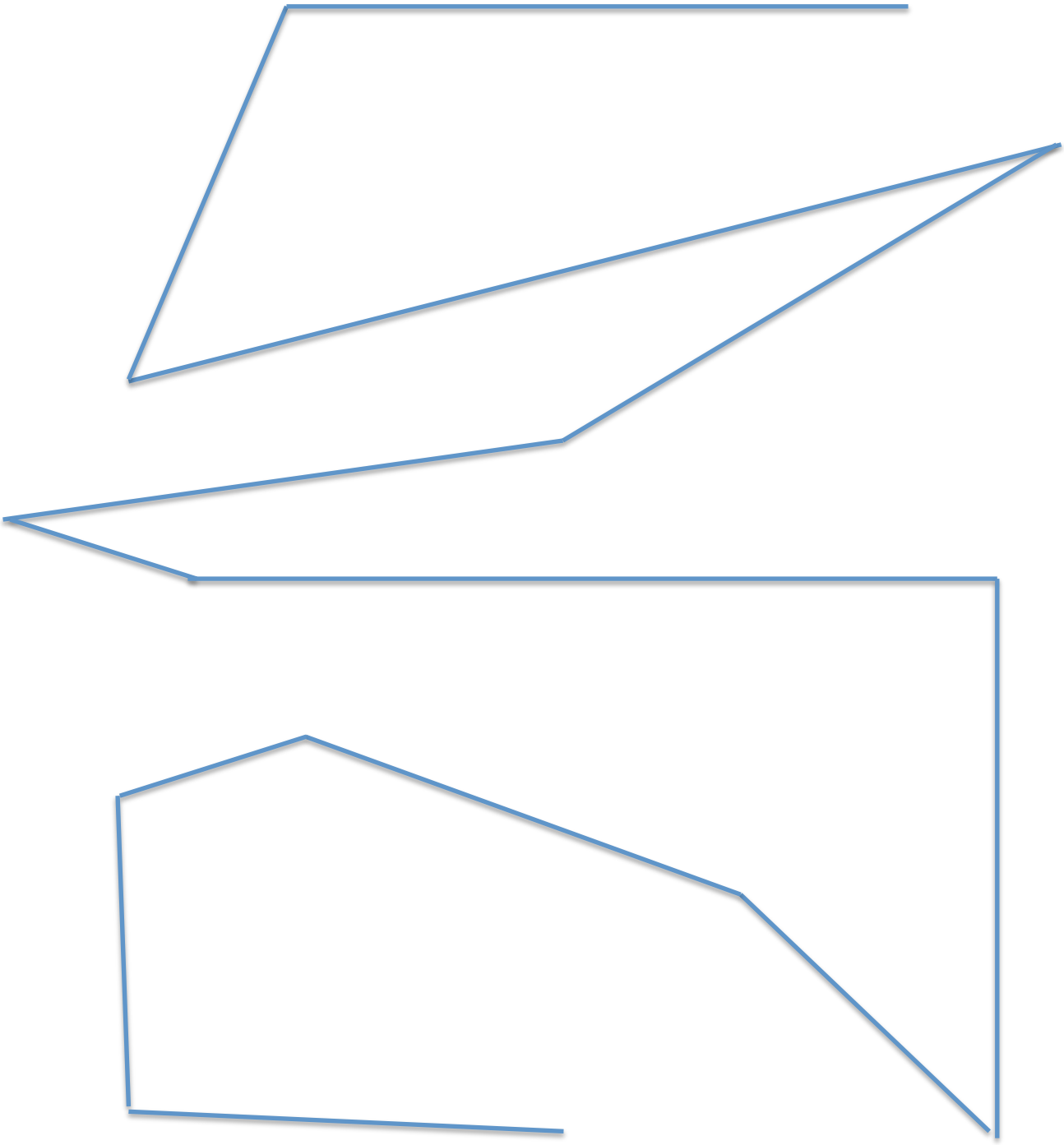

Prénom : .....

Consigne : Cette ligne mesure t-elle plus d'un mètre dans sa globalité ?